Занимательная математика

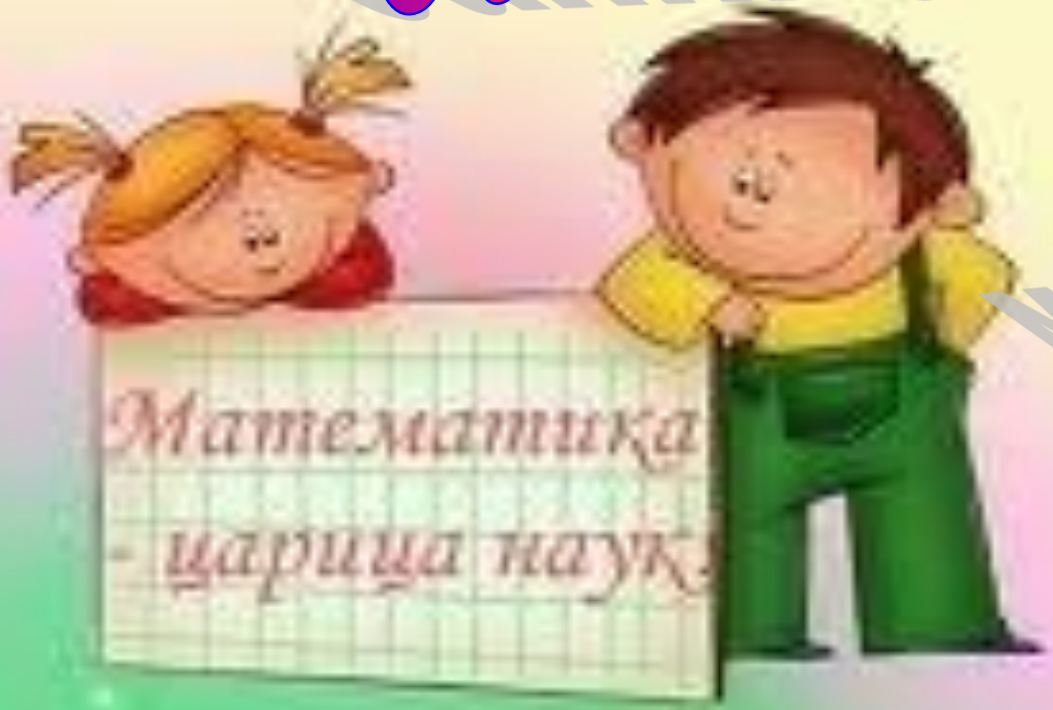

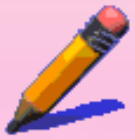

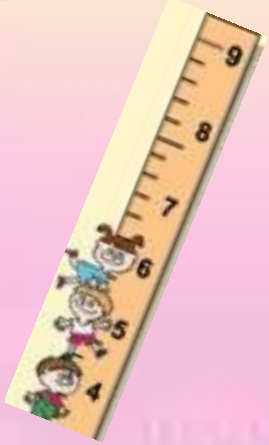

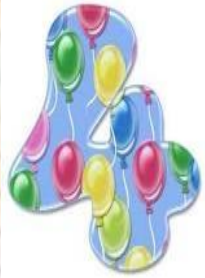

Объявление!!!!

Ребусы

Задачи -тесты

Логические задачи

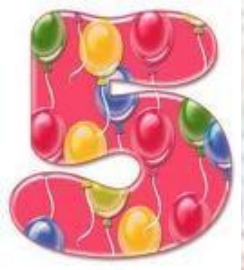

Ребусы

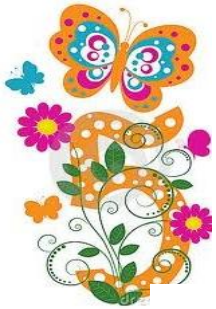

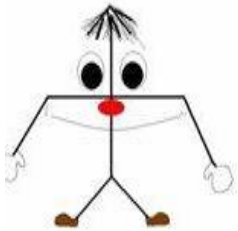

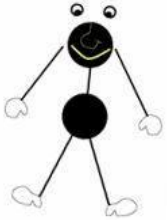

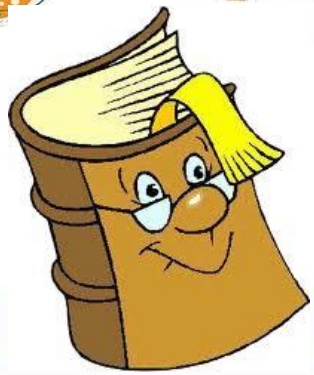

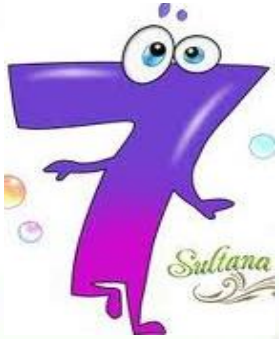

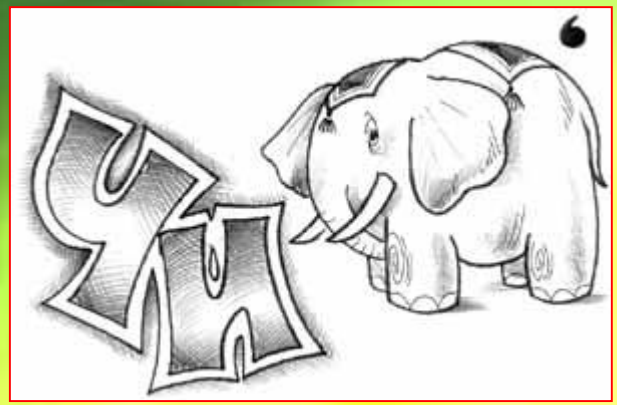

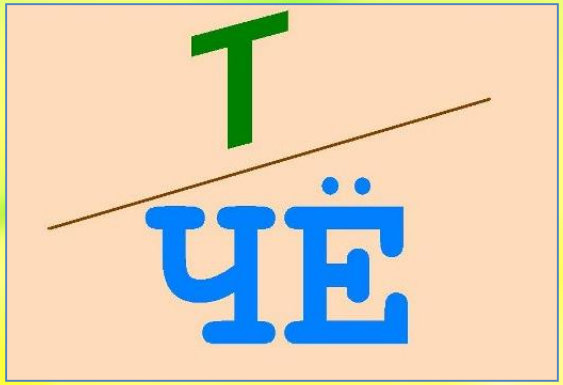

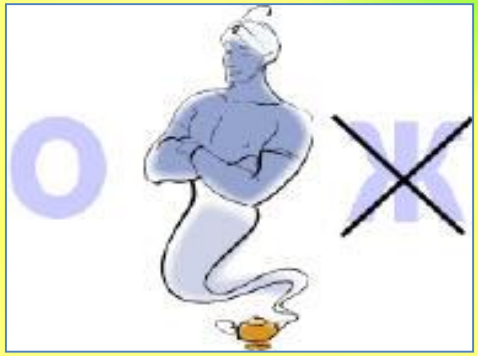

число

счёт

1

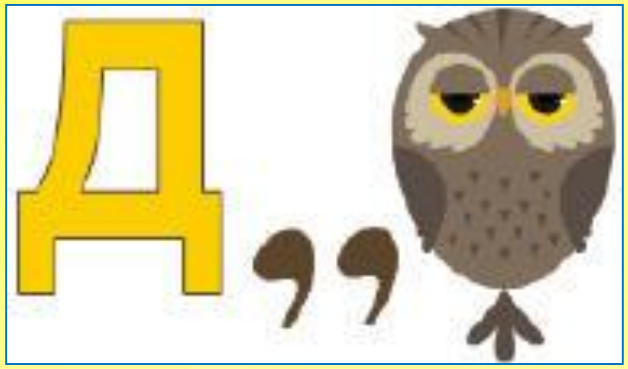

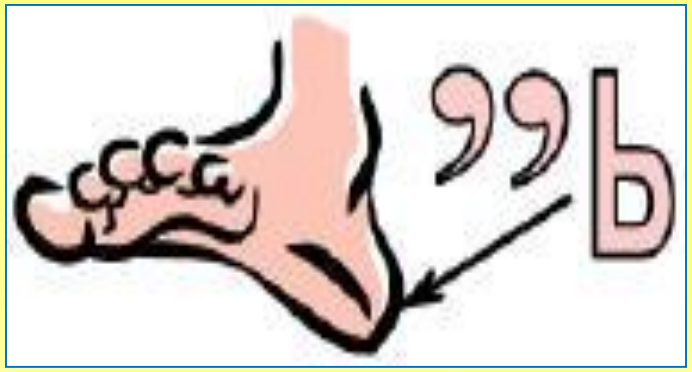

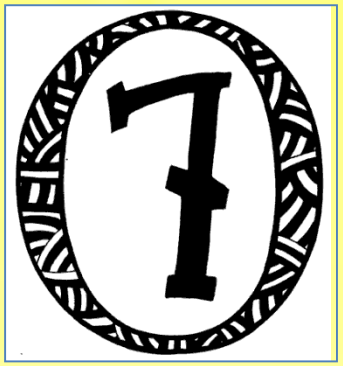

2

5

8

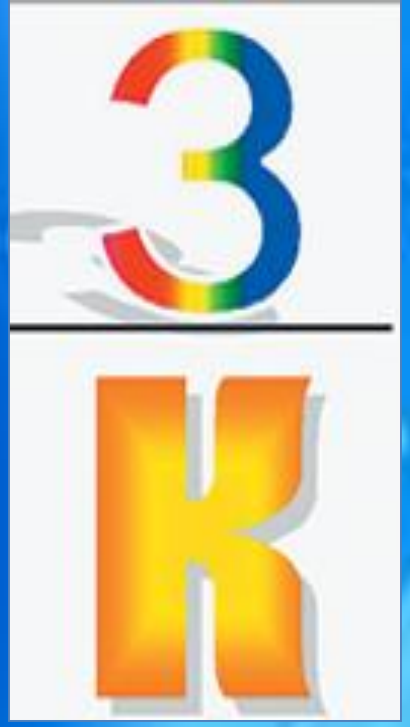

З
Н
А
К

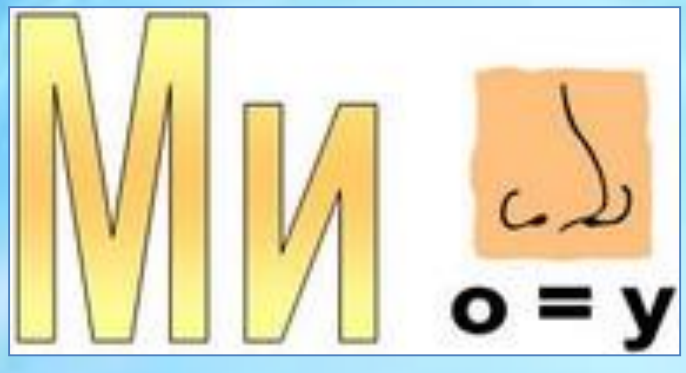

минус

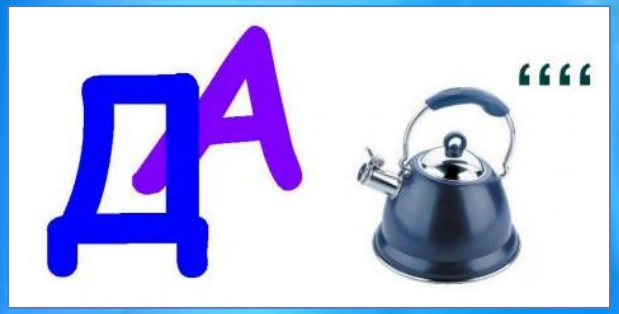

задача

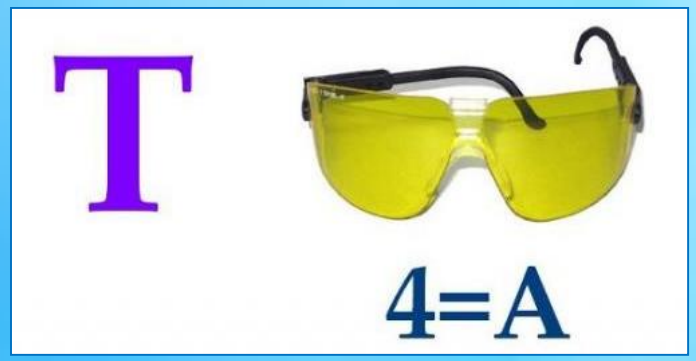

точка

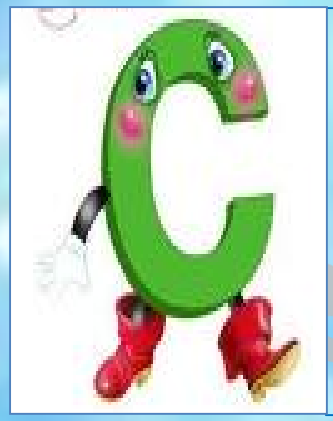
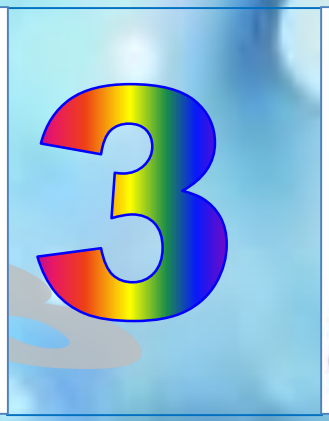
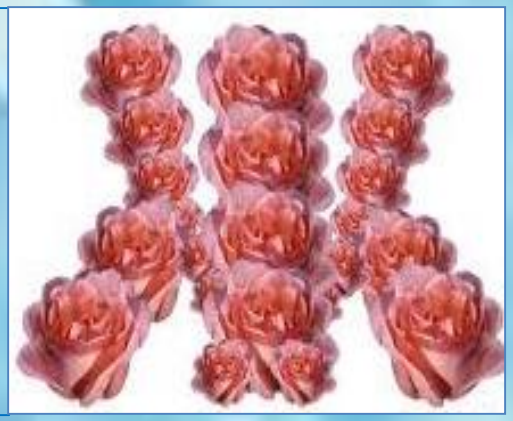

стриж

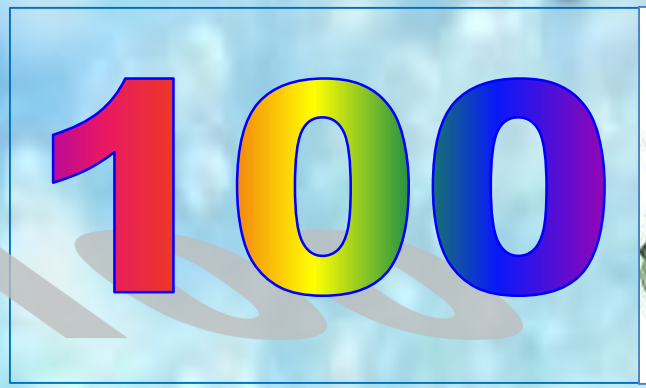
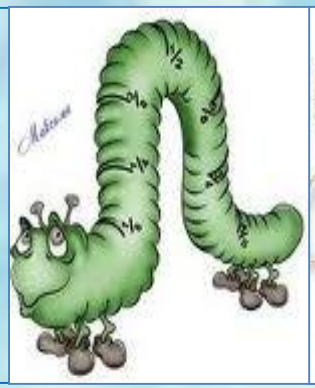
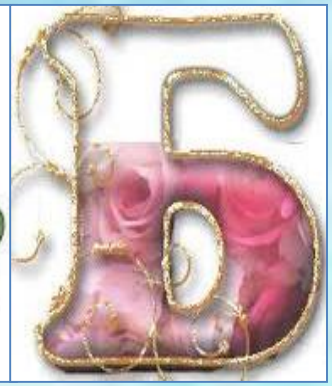

столб

Р1а

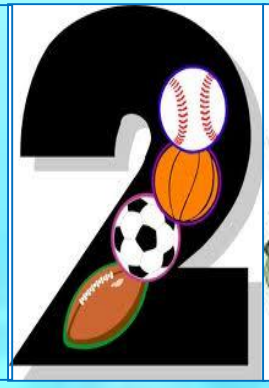

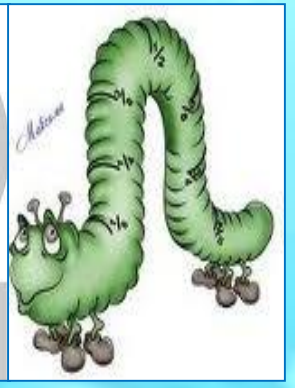

Родина

ПО

подвал

40

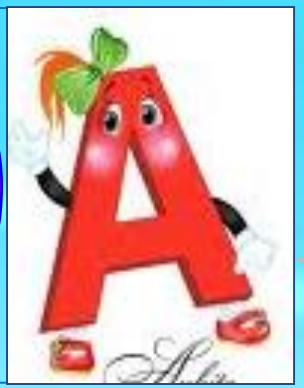

сорока

100

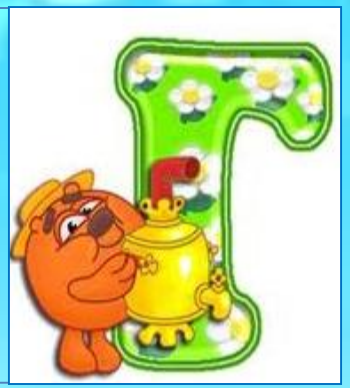

стог

100,, К 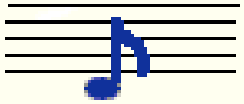 Ц

скворец

100янка

стоянка

Задачи-тесты

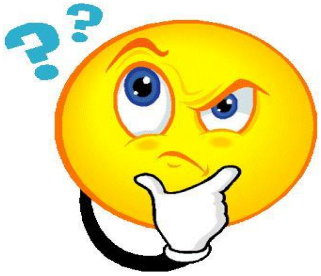

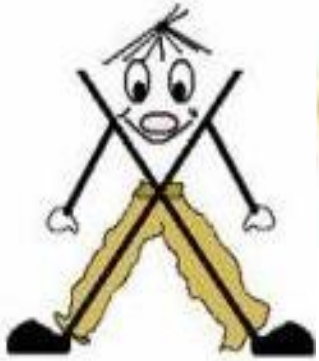

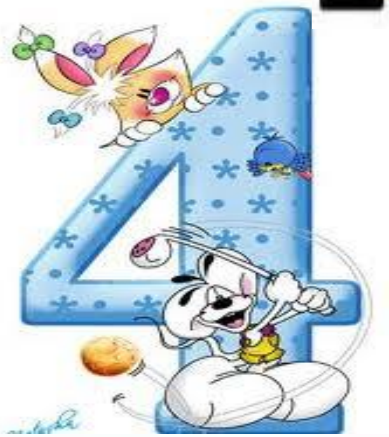

Выбери правильный ответ

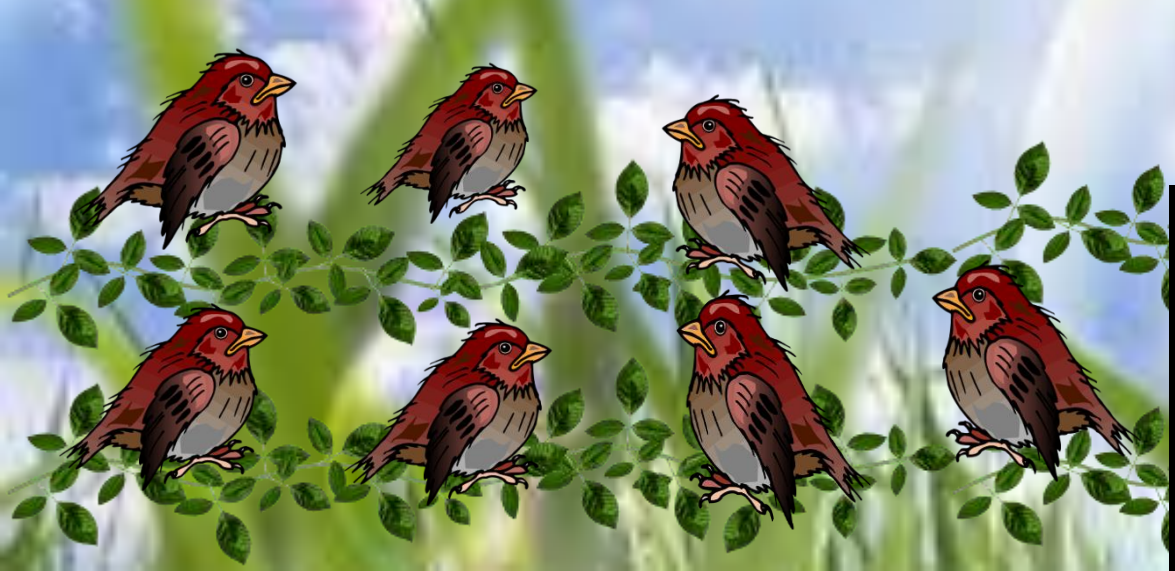

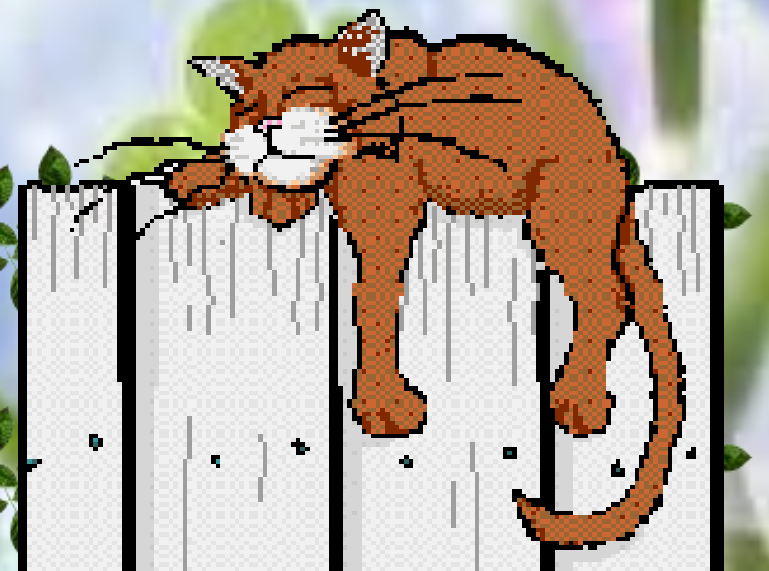

7 воробышек спустились на грядки,
Скачут и что - то клюют без оглядки.
Котик - хитрюга внезапно подкрался,
Мигом схватил одного и умчался.
Вот как опасно клевать, без оглядки!
Сколько теперь их осталось на грядке?

0

6

5

Выбери правильный ответ

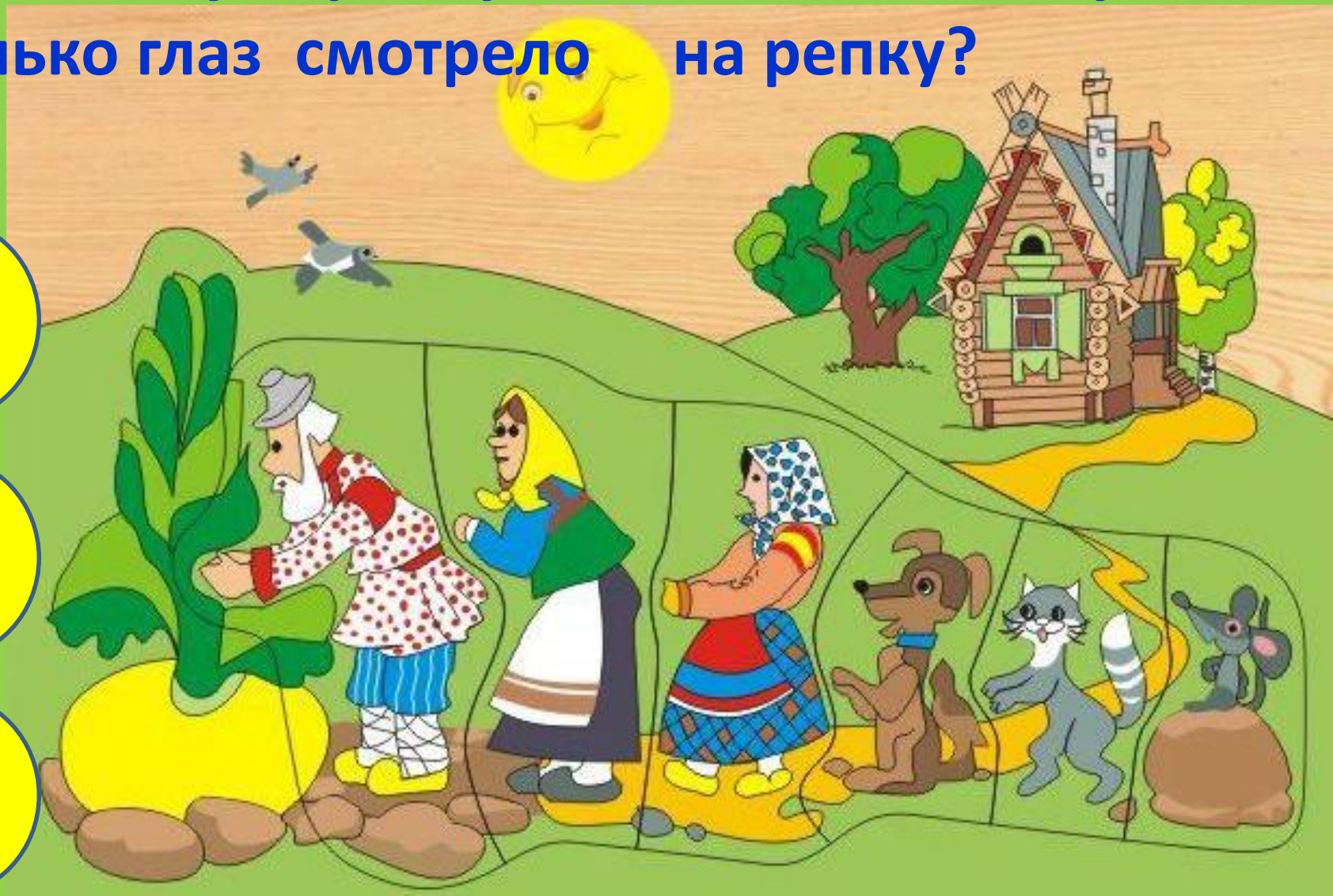

Дед, баба, внучка, Жучка, кошка и мышка тянули-тянули репку и, наконец, вытянули. Сколько глаз смотрело на репку?

10

12

8

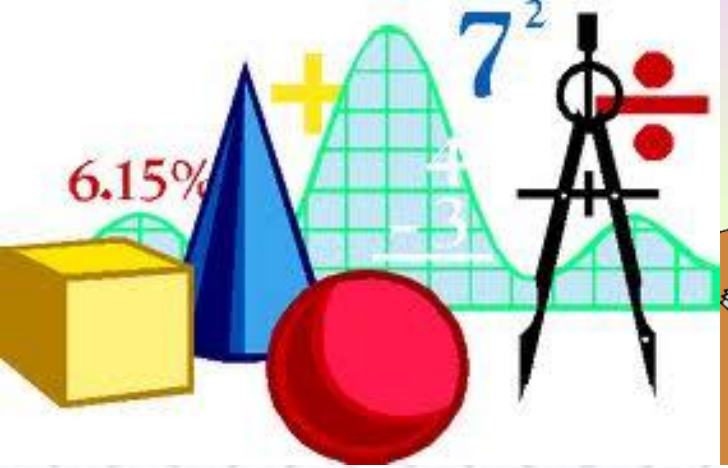

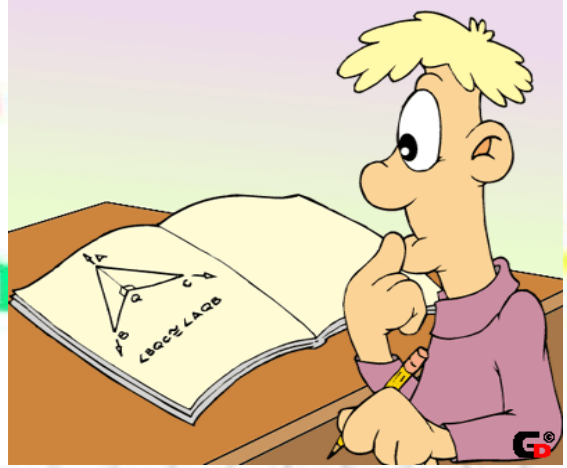
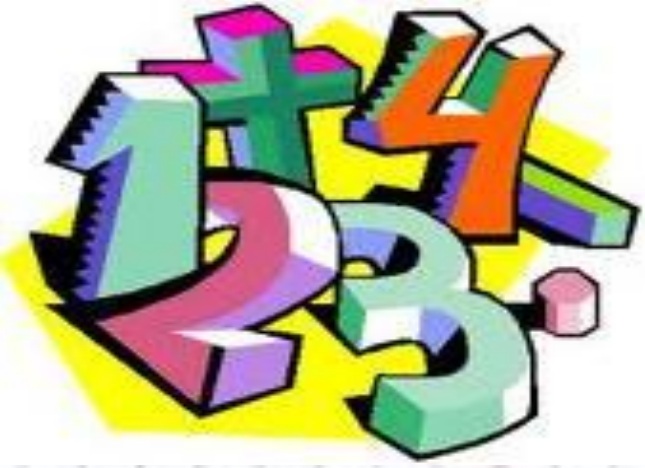

Логические задачи

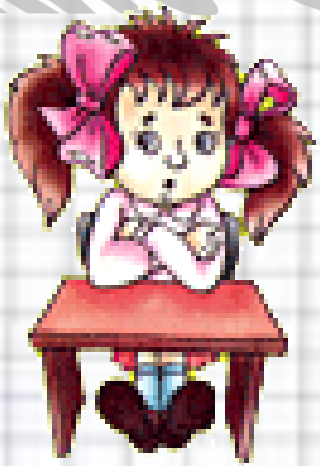

Кошки

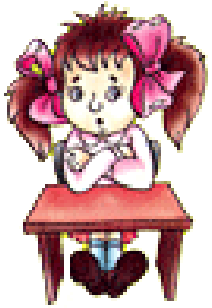

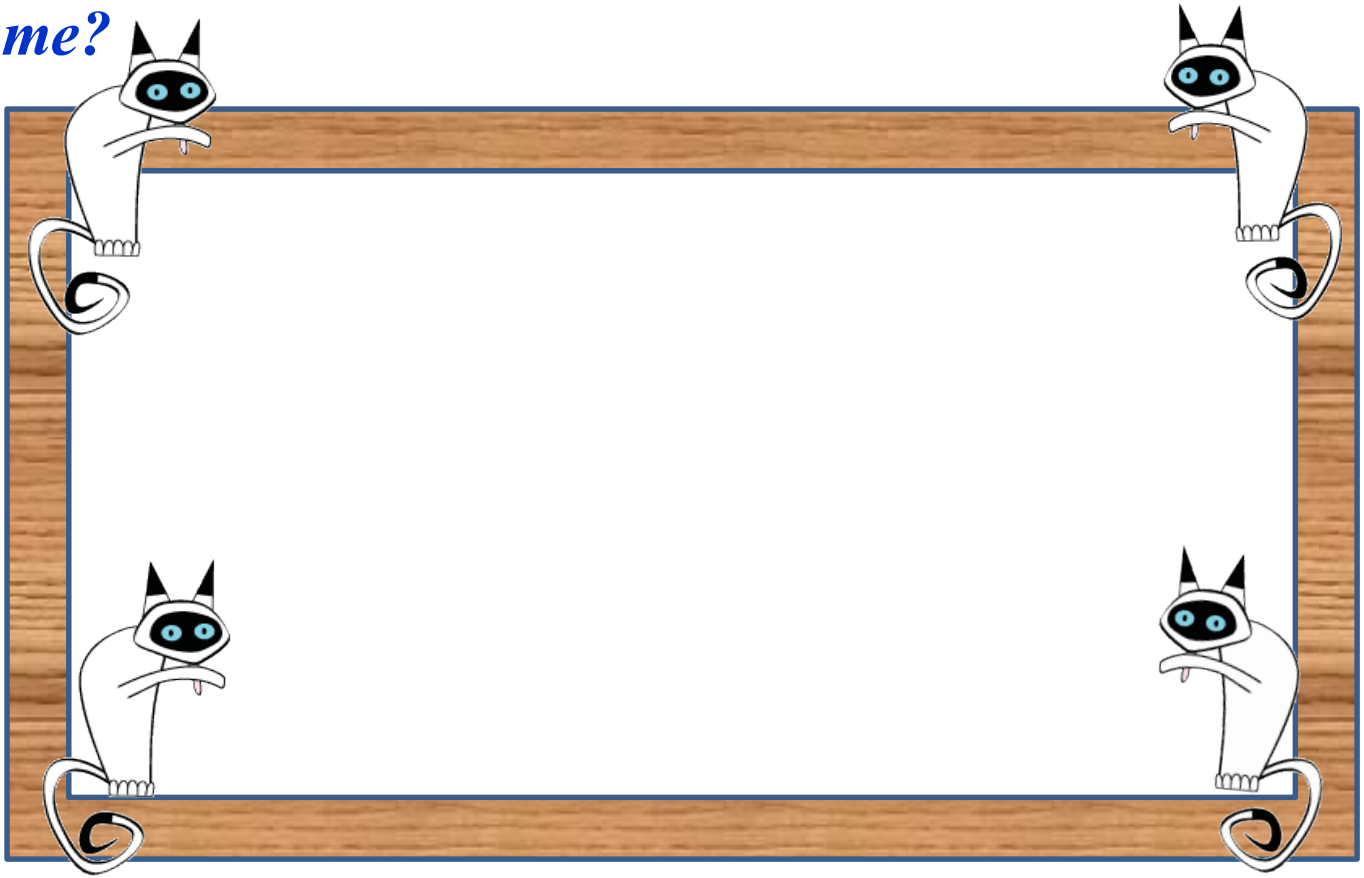

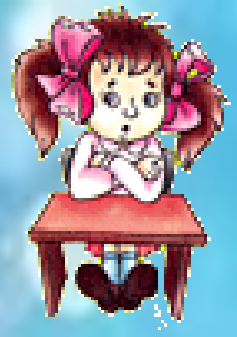

В комнате 4 угла, в каждом углу по одной кошки, напротив каждой кошки по три кошки, на хвосте у каждой кошки, по одной кошке. Сколько кошек в комнате?

Ответ: 4 кошки. Напротив каждой кошки по три кошки в трёх углах, и каждая кошка сидит на своём хвосте!

Свечи.

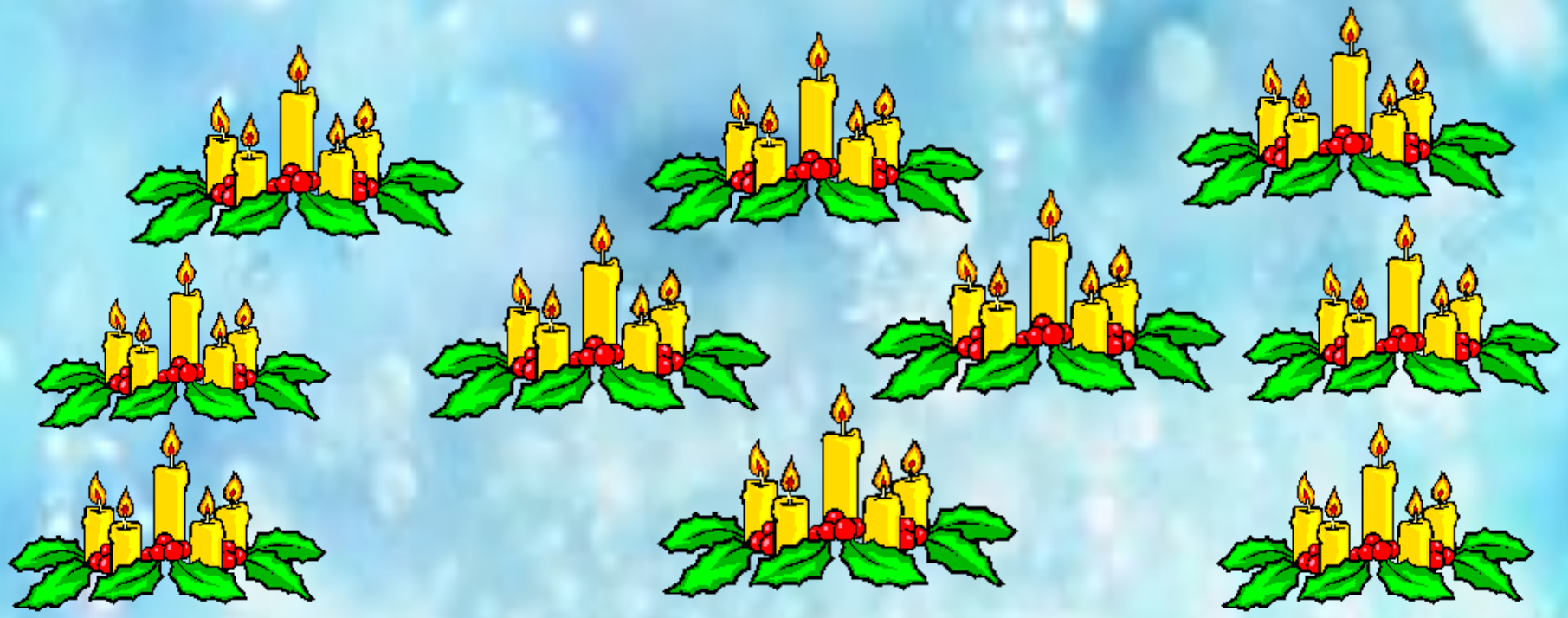

В комнате горело 50 свечей, 20 из них задули. Сколько останется?

Ответ: останется 20 свечей, остальные сгорят, а задутые свечи не сгорят полностью.

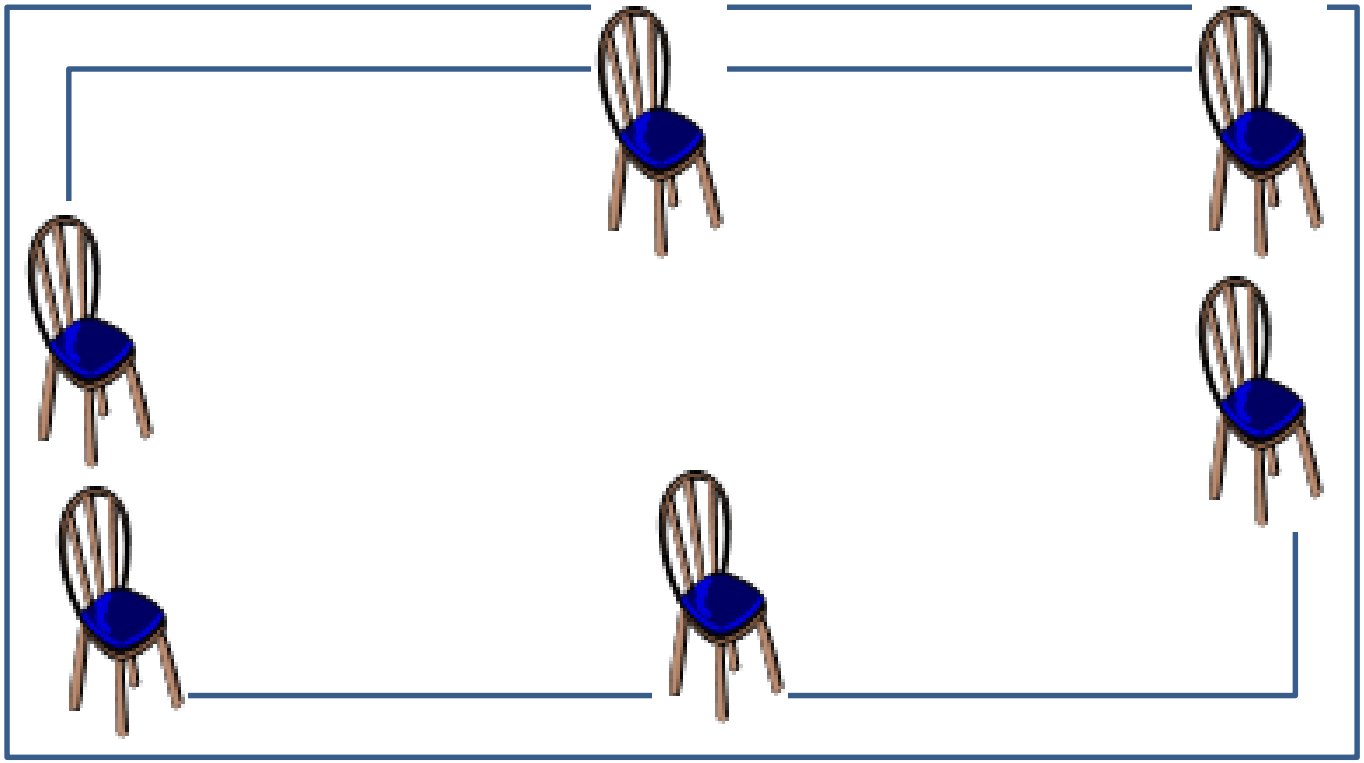

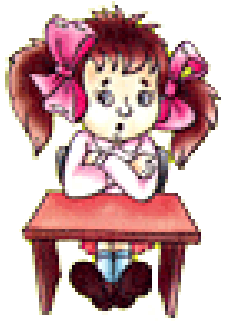

Расставьте в комнате 6 стульев так, чтобы у каждой стены стояло по 2 стула.

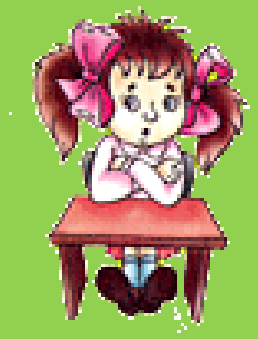

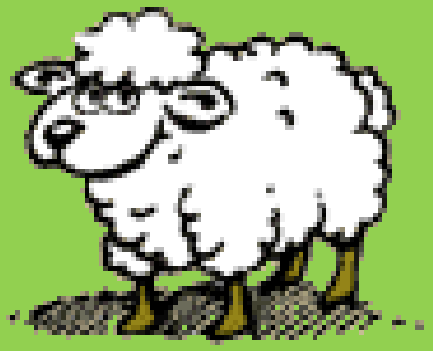

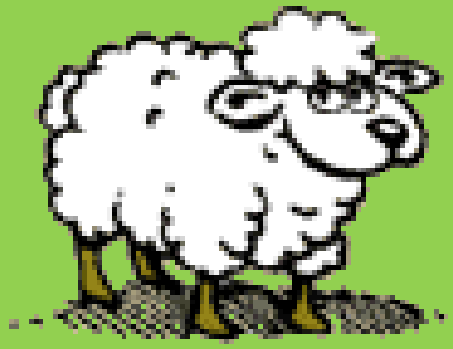

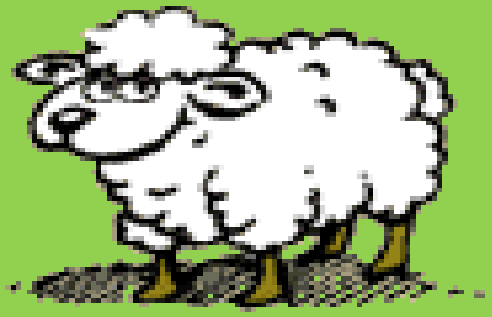

Сидят три барана, против каждого барана - два барана, много ль всех?

Ответ: **3 барана.**